CENTRALNA KOMISJA EGZAMINACYJNA

Arkusz zawiera informacje prawnie chronione do momentu rozpoczęcia egzaminu.

Układ graficzny © CKE 2013

**UZUPEŁNIA ZDAJĄCY**

**KOD** **PESEL**

| | | | | | | | | | | | | |
|---|---|---|---|---|---|---|---|---|---|---|---|---|
| | | | | | | | | | | | | |

*miejsce na naklejkę*

# EGZAMIN MATURALNY Z MATEMATYKI

# POZIOM ROZSZERZONY

**UZUPEŁNIA ZESPÓŁ NADZORUJĄCY**

Uprawnienia zdającego do:

- ☐ dostosowania kryteriów oceniania
- ☐ nieprzenoszenia zaznaczeń na kartę

**9 MAJA 2018**

**Godzina rozpoczęcia: 9:00**

**Czas pracy: 180 minut**

**Liczba punktów do uzyskania: 50**

**Instrukcja dla zdającego**

1. Sprawdź, czy arkusz egzaminacyjny zawiera 20 stron (zadania 1–11). Ewentualny brak zgłoś przewodniczącemu zespołu nadzorującego egzamin.
2. Rozwiązania zadań i odpowiedzi wpisuj w miejscu na to przeznaczonym.
3. Pamiętaj, że pominięcie argumentacji lub istotnych obliczeń w rozwiązaniu zadania otwartego może spowodować, że za to rozwiązanie nie otrzymasz pełnej liczby punktów.
4. Pisz czytelnie i używaj tylko długopisu lub pióra z czarnym tuszem lub atramentem.
5. Nie używaj korektora, a błędne zapisy wyraźnie przekreśl.
6. Pamiętaj, że zapisy w brudnopisie nie będą oceniane.
7. Możesz korzystać z zestawu wzorów matematycznych, cyrkla i linijki oraz kalkulatora prostego.
8. Na tej stronie oraz na karcie odpowiedzi wpisz swój numer PESEL i przyklej naklejkę z kodem.
9. Nie wpisuj żadnych znaków w części przeznaczonej dla egzaminatora.

MMA-R1_1P-182

## Zadanie 1. *(4 pkt)*

Rozwiąż równanie $3|x+2| = |x-3| + 11$.

Odpowiedź: .....

| Wypełnia egzaminator | Nr zadania | 1. |
|---|---|---|
| | Maks. liczba pkt | 4 |
| | Uzyskana liczba pkt | |

## Zadanie 2. *(5 pkt)*

Liczby $a$, $b$, $c$, spełniające warunek $3a+b+3c=77$, są odpowiednio pierwszym, drugim i trzecim wyrazem ciągu arytmetycznego. Ciąg $(a, b+1, 2c)$ jest geometryczny. Wyznacz liczby $a$, $b$, $c$ oraz podaj wyrazy ciągu geometrycznego.

Odpowiedź: .....

| Wypełnia egzaminator | Nr zadania | 2. |
|---|---|---|
| | Maks. liczba pkt | 5 |
| | Uzyskana liczba pkt | |

## Zadanie 3. *(5 pkt)*

Dany jest czworokąt wypukły *ABCD*, w którym $|AD| = |AB| = |BC| = a$, $|\sphericalangle BAD| = 60^\circ$ i $|\sphericalangle ADC| = 135^\circ$. Oblicz pole czworokąta *ABCD*.

Odpowiedź: .....

| | | |
|---|---|---|
| **Wypełnia egzaminator** | **Nr zadania** | **3.** |
| | **Maks. liczba pkt** | **5** |
| | **Uzyskana liczba pkt** | |

## Zadanie 4. *(4 pkt)*

Z liczb ośmioelementowego zbioru $Z = \{1, 2, 3, 4, 5, 6, 7, 9\}$ tworzymy ośmiowyrazowy ciąg, którego wyrazy nie powtarzają się. Oblicz prawdopodobieństwo zdarzenia polegającego na tym, że żadne dwie liczby parzyste nie są sąsiednimi wyrazami utworzonego ciągu. Wynik przedstaw w postaci ułamka zwykłego nieskracalnego.

Odpowiedź: .....

| Wypełnia egzaminator | Nr zadania | 4. |
|---|---|---|
| | Maks. liczba pkt | 4 |
| | Uzyskana liczba pkt | |

## Zadanie 5.

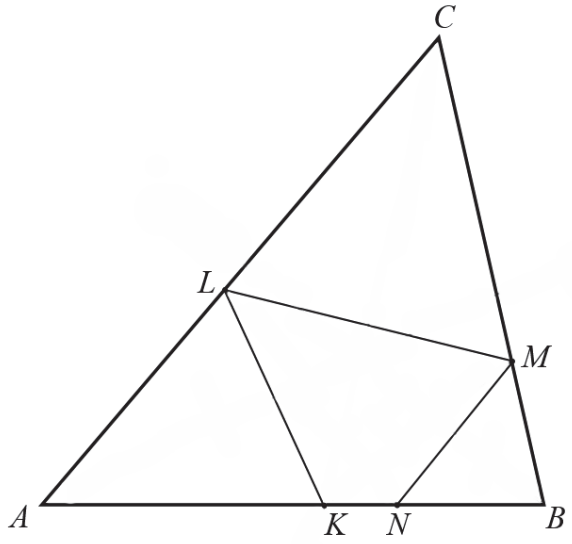

*(3 pkt)*

Trójkąt $ABC$ jest ostrokątny oraz $|AC| > |BC|$. Dwusieczna $d_C$ kąta $ACB$ przecina bok $AB$ w punkcie $K$. Punkt $L$ jest obrazem punktu $K$ w symetrii osiowej względem dwusiecznej $d_A$ kąta $BAC$, punkt $M$ jest obrazem punktu $L$ w symetrii osiowej względem dwusiecznej $d_C$ kąta $ACB$, a punkt $N$ jest obrazem punktu $M$ w symetrii osiowej względem dwusiecznej $d_B$ kąta $ABC$ (zobacz rysunek).

Udowodnij, że na czworokącie $KNML$ można opisać okrąg.

## Zadanie 6. *(3 pkt)*

Udowodnij, że dla każdej liczby całkowitej $k$ i dla każdej liczby całkowitej $m$ liczba $k^3m - km^3$ jest podzielna przez 6.

| Wypełnia egzaminator | Nr zadania | 5. | 6. |
|---|---|---|---|
| | Maks. liczba pkt | 3 | 3 |
| | Uzyskana liczba pkt | | |

## Zadanie 7. *(4 pkt)*

Rozwiąż równanie $2\cos^2 x + 3\sin x = 0$ w przedziale $\left\langle -\frac{\pi}{2}, \frac{3\pi}{2} \right\rangle$.

Odpowiedź: .....

## Zadanie 8. *(5 pkt)*

Liczba $\frac{2}{5}$ jest pierwiastkiem wielomianu $W(x) = 5x^3 - 7x^2 - 3x + p$. Wyznacz pozostałe pierwiastki tego wielomianu i rozwiąż nierówność $W(x) > 0$.

Odpowiedź: .....

| Wypełnia egzaminator | Nr zadania | 7. | 8. |
|---|---|---|---|
| | Maks. liczba pkt | 4 | 5 |
| | Uzyskana liczba pkt | | |

## Zadanie 9. *(6 pkt)*

Wyznacz wszystkie wartości parametru $m$, dla których równanie $x^2+(m+1)x-m^2+1=0$ ma dwa rozwiązania rzeczywiste $x_1$ i $x_2$ ($x_1 \neq x_2$), spełniające warunek $x_1^3+x_2^3>-7x_1x_2$.

Odpowiedź: .....

| Wypełnia egzaminator | Nr zadania | 9. |
|---|---|---|
| | Maks. liczba pkt | 6 |
| | Uzyskana liczba pkt | |

## Zadanie 10. *(6 pkt)*

Punkt $A=(7,-1)$ jest wierzchołkiem trójkąta równoramiennego $ABC$, w którym $|AC|=|BC|$. Obie współrzędne wierzchołka $C$ są liczbami ujemnymi. Okrąg wpisany w trójkąt $ABC$ ma równanie $x^2+y^2=10$. Oblicz współrzędne wierzchołków $B$ i $C$ tego trójkąta.

Odpowiedź: .....

| Wypełnia egzaminator | Nr zadania | 10. |
|---|---|---|
| | Maks. liczba pkt | 6 |
| | Uzyskana liczba pkt | |

## Zadanie 11. *(5 pkt)*

Przekrój ostrosłupa prawidłowego trójkątnego $ABCS$ płaszczyzną przechodzącą przez wierzchołek $S$ i wysokości dwóch ścian bocznych jest trójkątem równobocznym. Krawędź boczna tego ostrosłupa ma długość $\frac{4\sqrt{3}}{3}$. Oblicz objętość tego ostrosłupa.

Odpowiedź: .....

| Wypełnia egzaminator | Nr zadania | 11. |
|---|---|---|
| | Maks. liczba pkt | 5 |
| | Uzyskana liczba pkt | |

# BRUDNOPIS *(nie podlega ocenie)*