CENTRALNA KOMISJA EGZAMINACYJNA

Arkusz zawiera informacje prawnie chronione do momentu rozpoczęcia egzaminu.

Układ graficzny © CKE 2013

UZUPEŁNIA ZDAJĄCY

KOD **PESEL**

miejsce na naklejkę

EGZAMIN MATURALNY Z MATEMATYKI

POZIOM ROZSZERZONY

UZUPEŁNIA ZESPÓŁ NADZORUJĄCY

Uprawnienia zdającego do:

- ☐ dostosowania kryteriów oceniania
- ☐ nieprzenoszenia zaznaczeń na kartę

Instrukcja dla zdającego

1. Sprawdź, czy arkusz egzaminacyjny zawiera 20 stron (zadania 1–11). Ewentualny brak zgłoś przewodniczącemu zespołu nadzorującego egzamin.
2. Rozwiązania zadań i odpowiedzi wpisuj w miejscu na to przeznaczonym.
3. Pamiętaj, że pominięcie argumentacji lub istotnych obliczeń w rozwiązaniu zadania otwartego może spowodować, że za to rozwiązanie nie otrzymasz pełnej liczby punktów.
4. Pisz czytelnie i używaj tylko długopisu lub pióra z czarnym tuszem lub atramentem.
5. Nie używaj korektora, a błędne zapisy wyraźnie przekreśl.
6. Pamiętaj, że zapisy w brudnopisie nie będą oceniane.
7. Możesz korzystać z zestawu wzorów matematycznych, cyrkla i linijki oraz kalkulatora prostego.
8. Na tej stronie oraz na karcie odpowiedzi wpisz swój numer PESEL i przyklej naklejkę z kodem.
9. Nie wpisuj żadnych znaków w części przeznaczonej dla egzaminatora.

9 MAJA 2017

Godzina rozpoczęcia: 9:00

Czas pracy: 180 minut

Liczba punktów do uzyskania: 50

MMA-R1_1P-172

Zadanie 1. *(4 pkt)*

Rozwiąż nierówność $|x-1|+|x-5| \le 10-2x$.

Odpowiedź: ..... .

Wypełnia egzaminator	Nr zadania	1.
	Maks. liczba pkt	4
	Uzyskana liczba pkt	

Zadanie 2. *(5 pkt)*

Dany jest wielomian $W(x) = 2x^3 + ax^2 - 13x + b$. Liczba 3 jest jednym z pierwiastków tego wielomianu. Reszta z dzielenia wielomianu $W(x)$ przez $(x+2)$ jest równa 20. Oblicz współczynniki *a* i *b* oraz pozostałe pierwiastki wielomianu $W(x)$.

Odpowiedź: ..... .

Wypełnia egzaminator	Nr zadania	2.
	Maks. liczba pkt	5
	Uzyskana liczba pkt	

Zadanie 3. *(5 pkt)*

Wyznacz wszystkie wartości parametru m, dla których równanie

$$4x^2 - 6mx + (2m+3)(m-3) = 0$$

ma dwa różne rozwiązania rzeczywiste x_1 i x_2, przy czym $x_1 < x_2$, spełniające warunek

$$(4x_1 - 4x_2 - 1)(4x_1 - 4x_2 + 1) < 0.$$

Odpowiedź: ..... .

Wypełnia egzaminator	Nr zadania	3.
	Maks. liczba pkt	5
	Uzyskana liczba pkt	

Zadanie 4. *(6 pkt)*

Liczby a, b, c są – odpowiednio – pierwszym, drugim i trzecim wyrazem ciągu arytmetycznego. Suma tych liczb jest równa 27. Ciąg $(a-2, b, 2c+1)$ jest geometryczny.

Wyznacz liczby a, b, c.

Odpowiedź: ..... .

Wypełnia egzaminator	Nr zadania	4.
	Maks. liczba pkt	6
	Uzyskana liczba pkt	

Zadanie 5. *(3 pkt)*

Udowodnij, że dla dowolnych różnych liczb rzeczywistych x, y prawdziwa jest nierówność

$$x^2y^2 + 2x^2 + 2y^2 - 8xy + 4 > 0.$$

Zadanie 6. *(3 pkt)*

W trójkącie ostrokątnym ABC bok AB ma długość c, długość boku BC jest równa a oraz $|\sphericalangle ABC| = \beta$. Dwusieczna kąta ABC przecina bok AC trójkąta w punkcie E.

Wykaż, że długość odcinka BE jest równa $\dfrac{2ac \cdot \cos\frac{\beta}{2}}{a+c}$.

Wypełnia egzaminator	Nr zadania	5.	6.
	Maks. liczba pkt	3	3
	Uzyskana liczba pkt		

Zadanie 7. *(4 pkt)*

Oblicz, ile jest liczb sześciocyfrowych, w których zapisie nie występuje zero, natomiast występują dwie dziewiątki, jedna szóstka i suma wszystkich cyfr jest równa 30.

Odpowiedź: ..... .

Zadanie 8. *(3 pkt)*

W dwóch pudełkach umieszczono po pięć kul, przy czym w pierwszym pudełku: 2 kule białe i 3 kule czerwone, a w drugim pudełku: 1 kulę białą i 4 kule czerwone. Z pierwszego pudełka losujemy jedną kulę i bez oglądania wkładamy ją do drugiego pudełka. Następnie losujemy jedną kulę z drugiego pudełka. Oblicz prawdopodobieństwo wylosowania kuli białej z drugiego pudełka.

Odpowiedź: ..... .

Wypełnia egzaminator	Nr zadania	7.	8.
	Maks. liczba pkt	4	3
	Uzyskana liczba pkt		

Zadanie 9. *(6 pkt)*

W trójkącie równoramiennym wysokość opuszczona na podstawę jest równa 36, a promień okręgu wpisanego w ten trójkąt jest równy 10. Oblicz długości boków tego trójkąta i promień okręgu opisanego na tym trójkącie.

Odpowiedź: .....

Wypełnia egzaminator	Nr zadania	9.
	Maks. liczba pkt	6
	Uzyskana liczba pkt	

Zadanie 10. *(6 pkt)*

Przekątne sąsiednich ścian bocznych prostopadłościanu wychodzące z jednego wierzchołka tworzą z jego podstawą kąty o miarach $\frac{\pi}{3}$ i α. Cosinus kąta między tymi przekątnymi jest równy $\frac{\sqrt{6}}{4}$. Wyznacz miarę kąta α.

Odpowiedź: ..... .

Wypełnia egzaminator	Nr zadania	10.
	Maks. liczba pkt	6
	Uzyskana liczba pkt	

Zadanie 11. *(5 pkt)*

Wyznacz równanie okręgu przechodzącego przez punkty $A=(-5,3)$ i $B=(0,6)$, którego środek leży na prostej o równaniu $x-3y+1=0$.

Odpowiedź: ..... .

Wypełnia egzaminator	Nr zadania	11.
	Maks. liczba pkt	5
	Uzyskana liczba pkt	

BRUDNOPIS *(nie podlega ocenie)*